CENTRALNA KOMISJA EGZAMINACYJNA

Arkusz zawiera informacje prawnie chronione do momentu rozpoczęcia egzaminu.

WYPEŁNIA ZDAJĄCY

KOD

PESEL

Miejsce na naklejkę.
Sprawdź, czy kod na naklejce to **M-100**.
Jeżeli tak – przyklej naklejkę.
Jeżeli nie – zgłoś to nauczycielowi.

EGZAMIN MATURALNY Z MATEMATYKI

POZIOM ROZSZERZONY

ARKUSZ POKAZOWY

TERMIN: **4 marca 2022 r.**
CZAS PRACY: **180 minut**
LICZBA PUNKTÓW DO UZYSKANIA: **50**

WYPEŁNIA ZESPÓŁ NADZORUJĄCY

Uprawnienia zdającego do:
- ☐ dostosowania zasad oceniania
- ☐ dostosowania w zw. z dyskalkulią
- ☐ nieprzenoszenia zaznaczeń na kartę.

MMAP-R0-**100**-2203

Instrukcja dla zdającego

1. Sprawdź, czy arkusz egzaminacyjny zawiera 32 strony (zadania 1–11). Ewentualny brak zgłoś przewodniczącemu zespołu nadzorującego egzamin.
2. Na tej stronie oraz na karcie odpowiedzi wpisz swój numer PESEL i przyklej naklejkę z kodem.
3. Nie wpisuj żadnych znaków w części przeznaczonej dla egzaminatora.
4. Rozwiązania zadań i odpowiedzi wpisuj w miejscu na to przeznaczonym.
5. Pamiętaj, że pominięcie argumentacji lub istotnych obliczeń w rozwiązaniu zadania otwartego może spowodować, że za to rozwiązanie nie otrzymasz pełnej liczby punktów.
6. Pisz czytelnie i używaj tylko długopisu lub pióra z czarnym tuszem lub atramentem.
7. Nie używaj korektora, a błędne zapisy wyraźnie przekreśl.
8. Pamiętaj, że zapisy w brudnopisie nie będą oceniane.
9. Możesz korzystać z zestawu wzorów matematycznych, cyrkla i linijki oraz kalkulatora prostego.

Układ graficzny
© CKE 2022

więcej arkuszy na matematyzm.pl

Zadanie 1. (0–3)

Dane są liczby $a = \log_2 3$ oraz $b = \log_3 7$.

Wyraź $\log_4 49$ za pomocą liczb a oraz b.

Zapisz obliczenia.

więcej arkuszy na matematyzm.pl

Zadanie 2. (0–3)

Funkcja f jest określona wzorem $f(x) = \frac{x^2+3}{x-1}$ dla każdej liczby rzeczywistej $x \neq 1$.

Wyznacz równanie stycznej do wykresu tej funkcji w punkcie $\boldsymbol{P = (-3, -3)}$.

Zapisz obliczenia.

Wypełnia egzaminator	Nr zadania	1.	2.
	Maks. liczba pkt	3	3
	Uzyskana liczba pkt		

więcej arkuszy na matematyzm.pl

Zadanie 3. (0–4)

Dany jest nieskończony ciąg geometryczny (a_n), określony dla każdej liczby naturalnej $n \geq 1$. Suma trzech początkowych wyrazów ciągu (a_n) jest równa 7, a suma S wszystkich wyrazów tego ciągu jest równa 8.

Wyznacz wszystkie wartości n, dla których spełniona jest nierówność

$$\left|\frac{S - S_n}{S_n}\right| < 0,001$$

gdzie S_n oznacza sumę n początkowych wyrazów ciągu (a_n).

Zapisz obliczenia.

więcej arkuszy na matematyzm.pl

więcej arkuszy na matematyzm.pl

więcej arkuszy na matematyzm.pl

Zadanie 4. (0–5)

Dane jest równanie

$$(x-6)\cdot[(m-2)x^2-4(m+3)x+m+1]=0$$

z niewiadomą x i parametrem $m \in \mathbb{R}$.

Wyznacz wszystkie wartości parametru m, dla których to równanie ma trzy różne rozwiązania rzeczywiste tego samego znaku.

Zapisz obliczenia.

Wypełnia egzaminator	Nr zadania	3.
	Maks. liczba pkt	4
	Uzyskana liczba pkt	

więcej arkuszy na matematyzm.pl

więcej arkuszy na matematyzm.pl

Wypełnia egzaminator	Nr zadania	4.
	Maks. liczba pkt	5
	Uzyskana liczba pkt	

więcej arkuszy na matematyzm.pl

Zadanie 5. (0–3)

Udowodnij, że suma sześcianów trzech kolejnych liczb całkowitych niepodzielnych przez 4 jest liczbą podzielną przez 36.

więcej arkuszy na matematyzm.pl

Wypełnia egzaminator	Nr zadania	5.
	Maks. liczba pkt	3
	Uzyskana liczba pkt	

więcej arkuszy na matematyzm.pl

Zadanie 6.

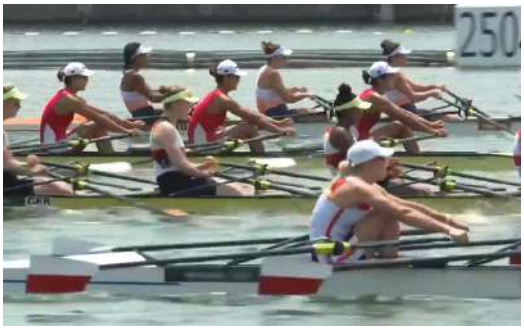

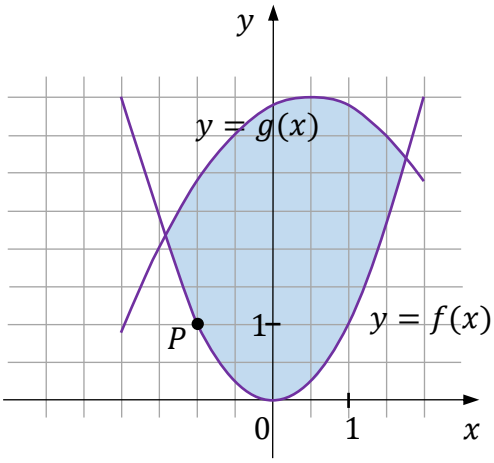

Na obrzeżach miasta znajduje się jezioro, na którym postanowiono stworzyć tor regatowy. Na podstawie dostępnych map wymodelowano w pewnej skali kształt linii brzegowej jeziora w kartezjańskim układzie współrzędnych (x, y) za pomocą fragmentów wykresów funkcji f oraz g (zobacz rysunek).

Funkcje f oraz g są określone wzorami $f(x) = x^2$ oraz $g(x) = -\frac{1}{2}\left(x - \frac{1}{2}\right)^2 + 4$.

Początek toru postanowiono zlokalizować na brzegu jeziora w miejscu, któremu odpowiada w układzie współrzędnych punkt $P = (-1, 1)$.

Zadanie 6.1. (0–2)

Niech R będzie punktem leżącym na wykresie funkcji g.

Wykaż, że odległość punktu R od punktu P wyraża się wzorem

$$|PR| = \sqrt{\frac{1}{4}x^4 - \frac{1}{2}x^3 - \frac{13}{8}x^2 + \frac{39}{8}x + \frac{593}{64}}$$

gdzie x jest pierwszą współrzędną punktu R.

więcej arkuszy na matematyzm.pl

Wypełnia egzaminator	Nr zadania	6.1.
	Maks. liczba pkt	2
	Uzyskana liczba pkt	

więcej arkuszy na matematyzm.pl

Zadanie 6.2. (0–6)

Koniec toru regatowego należy umieścić na linii brzegowej.

Oblicz współrzędne punktu K, w którym należy zlokalizować koniec toru, aby długość toru (tj. odległość końca K toru od początku P) była możliwie największa. Oblicz długość najdłuższego toru.

Zapisz obliczenia.

Wskazówka.
Przy rozwiązywaniu zadania możesz skorzystać z tego, że odległość dowolnego punktu R leżącego na wykresie funkcji g od punktu P wyraża się wzorem

$$|PR| = \sqrt{\frac{1}{4}x^4 - \frac{1}{2}x^3 - \frac{13}{8}x^2 + \frac{39}{8}x + \frac{593}{64}}$$

gdzie x jest pierwszą współrzędną punktu R.

więcej arkuszy na matematyzm.pl

więcej arkuszy na matematyzm.pl

więcej arkuszy na matematyzm.pl

Wypełnia egzaminator	Nr zadania	6.2.
	Maks. liczba pkt	6
	Uzyskana liczba pkt	

więcej arkuszy na matematyzm.pl

Zadanie 7. (0–4)

Rozwiąż równanie

$$\sin(3x) = 2\sin x$$

w zbiorze $[0, \pi]$.

Zapisz obliczenia.

więcej arkuszy na matematyzm.pl

Wypełnia egzaminator	Nr zadania	7.
	Maks. liczba pkt	4
	Uzyskana liczba pkt	

więcej arkuszy na matematyzm.pl

Zadanie 8.

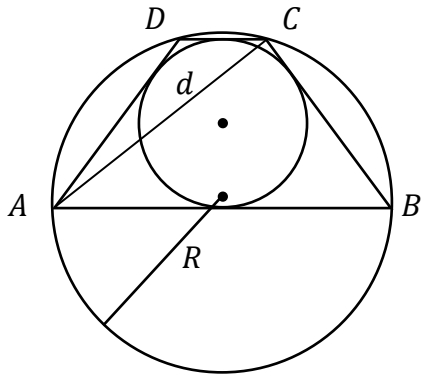

(0–4)

Dany jest trapez równoramienny $ABCD$ o obwodzie l i podstawach AB oraz CD takich, że $|AB| > |CD|$. Trapez jest opisany na okręgu i wpisany w okrąg, a przekątna AC trapezu ma długość d (zobacz rysunek).

Wykaż, że promień R okręgu opisanego na trapezie $ABCD$ jest równy $\frac{d \cdot l}{2\sqrt{16d^2 - l^2}}$.

więcej arkuszy na matematyzm.pl

Wypełnia egzaminator	Nr zadania	8.
	Maks. liczba pkt	4
	Uzyskana liczba pkt	

więcej arkuszy na matematyzm.pl

Zadanie 9. (0–6)

W kartezjańskim układzie współrzędnych (x, y) punkt $A = (9, 12)$ jest wierzchołkiem trójkąta ABC. Prosta k o równaniu $y = \frac{1}{2}x$ zawiera dwusieczną kąta ABC tego trójkąta. Okrąg $\mathcal{O}$ o równaniu $(x - 8)^2 + (y - 4)^2 = 16$ jest wpisany w ten trójkąt.

Oblicz współrzędne punktu styczności prostej przechodzącej przez wierzchołki B i C tego trójkąta z okręgiem $\mathcal{O}$.

Zapisz obliczenia.

więcej arkuszy na matematyzm.pl

więcej arkuszy na matematyzm.pl

więcej arkuszy na matematyzm.pl

Wypełnia egzaminator	Nr zadania	9.
	Maks. liczba pkt	6
	Uzyskana liczba pkt	

więcej arkuszy na matematyzm.pl

Zadanie 10. (0–6)

Dany jest ostrosłup prawidłowy czworokątny $ABCDS$ o podstawie $ABCD$ i polu powierzchni bocznej równym P. Kąt między wysokościami sąsiednich ścian bocznych poprowadzonych z wierzchołka S ma miarę 2α.

Objętość tego ostrosłupa jest równa $\sqrt{k \cdot P^3 \cdot \sin\alpha \cdot \cos(2\alpha)}$, gdzie k jest stałym współczynnikiem liczbowym.

Oblicz współczynnik k.

Zapisz obliczenia.

więcej arkuszy na matematyzm.pl

więcej arkuszy na matematyzm.pl

więcej arkuszy na matematyzm.pl

Wypełnia egzaminator	Nr zadania	10.
	Maks. liczba pkt	6
	Uzyskana liczba pkt	

więcej arkuszy na matematyzm.pl

Zadanie 11. (0–4)

Egzamin składa się z 15 zadań zamkniętych. Do każdego zadania podano cztery odpowiedzi, z których tylko jedna okazuje się poprawna. Zdający zalicza egzamin, jeśli udzieli poprawnych odpowiedzi w co najmniej 11 zadaniach. Pewien student przystąpił nieprzygotowany do egzaminu i w każdym zadaniu wybierał losowo odpowiedź. Przyjmij, że w każdym zadaniu wybór każdej z odpowiedzi przez studenta jest równo prawdopodobny.

Oblicz prawdopodobieństwo zdarzenia, że ten student zaliczył egzamin.

Zapisz obliczenia.

więcej arkuszy na matematyzm.pl

Wypełnia egzaminator	Nr zadania	11.
	Maks. liczba pkt	4
	Uzyskana liczba pkt	

więcej arkuszy na matematyzm.pl

BRUDNOPIS (nie podlega ocenie)

więcej arkuszy na matematyzm.pl