CENTRALNA KOMISJA EGZAMINACYJNA

Arkusz zawiera informacje prawnie chronione do momentu rozpoczęcia egzaminu.

MMA 2019

UZUPEŁNIA ZDAJĄCY

KOD

PESEL

miejsce na naklejkę

# EGZAMIN MATURALNY Z MATEMATYKI

## POZIOM ROZSZERZONY

DATA: **9 maja 2019 r.**

GODZINA ROZPOCZĘCIA: **9:00**

CZAS PRACY: **180 minut**

LICZBA PUNKTÓW DO UZYSKANIA: **50**

UZUPEŁNIA ZESPÓŁ NADZORUJĄCY

Uprawnienia zdającego do:

- ☐ dostosowania kryteriów oceniania
- ☐ nieprzenoszenia zaznaczeń na kartę

NOWA FORMUŁA

**Instrukcja dla zdającego**

1. Sprawdź, czy arkusz egzaminacyjny zawiera 22 strony (zadania 1–15). Ewentualny brak zgłoś przewodniczącemu zespołu nadzorującego egzamin.
2. Rozwiązania zadań i odpowiedzi wpisuj w miejscu na to przeznaczonym.
3. Odpowiedzi do zadań zamkniętych (1–4) zaznacz na karcie odpowiedzi w części karty przeznaczonej dla zdającego. Zamaluj ■ pola do tego przeznaczone. Błędne zaznaczenie otocz kółkiem ◉ i zaznacz właściwe.
4. W zadaniu 5. wpisz odpowiednie cyfry w kratki pod treścią zadania.
5. Pamiętaj, że pominięcie argumentacji lub istotnych obliczeń w rozwiązaniu zadania otwartego (6–15) może spowodować, że za to rozwiązanie nie otrzymasz pełnej liczby punktów.
6. Pisz czytelnie i używaj tylko długopisu lub pióra z czarnym tuszem lub atramentem.
7. Nie używaj korektora, a błędne zapisy wyraźnie przekreśl.
8. Pamiętaj, że zapisy w brudnopisie nie będą oceniane.
9. Możesz korzystać z zestawu wzorów matematycznych, cyrkla i linijki oraz kalkulatora prostego.
10. Na tej stronie oraz na karcie odpowiedzi wpisz swój numer PESEL i przyklej naklejkę z kodem.
11. Nie wpisuj żadnych znaków w części przeznaczonej dla egzaminatora.

MMA-R1_1P-192

MMA 2019

Układ graficzny
© CKE 2015

więcej arkuszy na matematyzm.pl

*W każdym z zadań od 1. do 4. wybierz i zaznacz na karcie odpowiedzi poprawną odpowiedź.*

**Zadanie 1. (0–1)**

Dla dowolnych liczb $x>0$, $x\neq 1$, $y>0$, $y\neq 1$ wartość wyrażenia $\left(\log_{\frac{1}{x}} y\right)\cdot\left(\log_{\frac{1}{y}} x\right)$ jest równa

**A.** $x\cdot y$ **B.** $\frac{1}{x\cdot y}$ **C.** $-1$ **D.** $1$

**Zadanie 2. (0–1)**

Liczba $\cos^2 105^\circ-\sin^2 105^\circ$ jest równa

**A.** $-\frac{\sqrt{3}}{2}$ **B.** $-\frac{1}{2}$ **C.** $\frac{1}{2}$ **D.** $\frac{\sqrt{3}}{2}$

**Zadanie 3.**

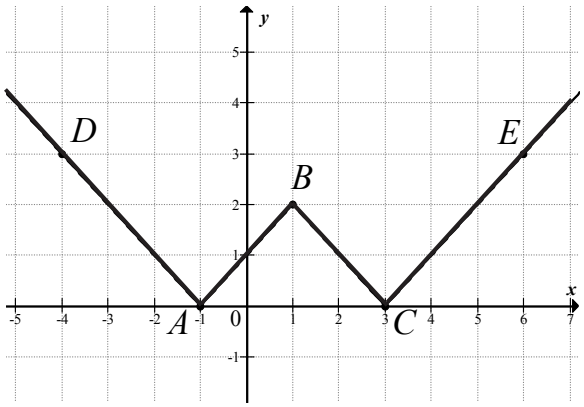

**(0–1)**

Na rysunku przedstawiono fragment wykresu funkcji $y=f(x)$, który jest złożony z dwóch półprostych $AD$ i $CE$ oraz dwóch odcinków $AB$ i $BC$, gdzie $A=(-1,0)$, $B=(1,2)$, $C=(3,0)$, $D=(-4,3)$, $E=(6,3)$.

Wzór funkcji $f$ to

**A.** $f(x)=|x+1|+|x-1|$

**B.** $f(x)=||x-1|-2|$

**C.** $f(x)=||x-1|+2|$

**D.** $f(x)=|x-1|+2$

**Zadanie 4. (0–1)**

Zdarzenia losowe $A$ i $B$ zawarte w $\Omega$ są takie, że prawdopodobieństwo $P(B')$ zdarzenia $B'$, przeciwnego do zdarzenia $B$, jest równe $\frac{1}{4}$. Ponadto prawdopodobieństwo warunkowe $P(A\mid B)=\frac{1}{5}$. Wynika stąd, że

**A.** $P(A\cap B)=\frac{1}{20}$ **B.** $P(A\cap B)=\frac{4}{15}$ **C.** $P(A\cap B)=\frac{3}{20}$ **D.** $P(A\cap B)=\frac{4}{5}$



więcej arkuszy na matematyzm.pl

# BRUDNOPIS



więcej arkuszy na matematyzm.pl

**Zadanie 5. (0–2)**

Oblicz granicę

$$\lim_{n\to\infty}\left(\frac{9n^3+11n^2}{7n^3+5n^2+3n+1}-\frac{n^2}{3n^2+1}\right)$$

Wpisz w poniższe kratki – od lewej do prawej – trzy kolejne cyfry po przecinku rozwinięcia dziesiętnego otrzymanego wyniku.

| | | |
|---|---|---|
| | | |



więcej arkuszy na matematyzm.pl

**Zadanie 6. (0–3)**

Rozważamy wszystkie liczby naturalne pięciocyfrowe zapisane przy użyciu cyfr 1, 3, 5, 7, 9, bez powtarzania jakiejkolwiek cyfry. Oblicz sumę wszystkich takich liczb.

Odpowiedź: ..... .

| Wypełnia egzaminator | Nr zadania | 5. | 6. |
|---|---|---|---|
| | Maks. liczba pkt | 2 | 3 |
| | Uzyskana liczba pkt | | |



więcej arkuszy na matematyzm.pl

**Zadanie 7. (0–2)**

Punkt $P = (10, 2429)$ leży na paraboli o równaniu $y = 2x^2 + x + 2219$. Prosta o równaniu kierunkowym $y = ax + b$ jest styczna do tej paraboli w punkcie $P$. Oblicz współczynnik $b$.

Odpowiedź: ..... .



więcej arkuszy na matematyzm.pl

**Zadanie 8. (0–3)**

Udowodnij, że dla dowolnych dodatnich liczb rzeczywistych $x$ i $y$, takich że $x < y$, i dowolnej dodatniej liczby rzeczywistej $a$, prawdziwa jest nierówność $\frac{x+a}{y+a} + \frac{y}{x} > 2$.

| Wypełnia egzaminator | Nr zadania | 7. | 8. |
|---|---|---|---|
| | Maks. liczba pkt | 2 | 3 |
| | Uzyskana liczba pkt | | |



więcej arkuszy na matematyzm.pl

**Zadanie 9. (0–3)**

Dany jest trójkąt równoramienny $ABC$, w którym $|AC|=|BC|$. Na ramieniu $AC$ tego trójkąta wybrano punkt $M$ ($M \neq A$ i $M \neq C$), a na ramieniu $BC$ wybrano punkt $N$, w taki sposób, że $|AM|=|CN|$. Przez punkty $M$ i $N$ poprowadzono proste prostopadłe do podstawy $AB$ tego trójkąta, które wyznaczają na niej punkty $S$ i $T$. Udowodnij, że $|ST| = \frac{1}{2}|AB|$.



więcej arkuszy na matematyzm.pl

| Wypełnia egzaminator | Nr zadania | 9. |
|---|---|---|
| | Maks. liczba pkt | 3 |
| | Uzyskana liczba pkt | |



więcej arkuszy na matematyzm.pl

**Zadanie 10. (0–4)**

Punkt $D$ leży na boku $AB$ trójkąta $ABC$ oraz $|AC| = 16$, $|AD| = 6$, $|CD| = 14$ i $|BC| = |BD|$. Oblicz obwód trójkąta $ABC$.



więcej arkuszy na matematyzm.pl

Odpowiedź: ..... .

| Wypełnia egzaminator | Nr zadania | 10. |
|---|---|---|
| | Maks. liczba pkt | 4 |
| | Uzyskana liczba pkt | |



więcej arkuszy na matematyzm.pl

**Zadanie 11. (0–6)**

Dane są okręgi o równaniach $x^2+y^2-12x-8y+43=0$ i $x^2+y^2-2ax+4y+a^2-77=0$. Wyznacz wszystkie wartości parametru $a$, dla których te okręgi mają dokładnie jeden punkt wspólny. Rozważ wszystkie przypadki.



więcej arkuszy na matematyzm.pl

Odpowiedź: ..... .

| Wypełnia egzaminator | Nr zadania | 11. |
|---|---|---|
| | Maks. liczba pkt | 6 |
| | Uzyskana liczba pkt | |



więcej arkuszy na matematyzm.pl

**Zadanie 12. (0–6)**

Trzywyrazowy ciąg $(a, b, c)$ o wyrazach dodatnich jest arytmetyczny, natomiast ciąg $\left(\frac{1}{a}, \frac{2}{3b}, \frac{1}{2a+2b+c}\right)$ jest geometryczny. Oblicz iloraz ciągu geometrycznego.



więcej arkuszy na matematyzm.pl

Odpowiedź: ..... .

| Wypełnia egzaminator | Nr zadania | 12. |
|---|---|---|
| | Maks. liczba pkt | 6 |
| | Uzyskana liczba pkt | |



więcej arkuszy na matematyzm.pl

**Zadanie 13. (0–6)**

Wielomian określony wzorem $W(x)=2x^3+(m^3+2)x^2-11x-2(2m+1)$ jest podzielny przez dwumian $(x-2)$ oraz przy dzieleniu przez dwumian $(x+1)$ daje resztę 6. Oblicz $m$ i dla wyznaczonej wartości $m$ rozwiąż nierówność $W(x)\le 0$.



więcej arkuszy na matematyzm.pl

Odpowiedź: ..... .

| Wypełnia egzaminator | Nr zadania | 13. |
|---|---|---|
| | Maks. liczba pkt | 6 |
| | Uzyskana liczba pkt | |



więcej arkuszy na matematyzm.pl

**Zadanie 14. (0–4)**

Rozwiąż równanie $(\cos x)\left[\sin\left(x-\frac{\pi}{3}\right)+\sin\left(x+\frac{\pi}{3}\right)\right]=\frac{1}{2}\sin x$.



więcej arkuszy na matematyzm.pl

Odpowiedź: ..... .

| Wypełnia egzaminator | Nr zadania | 14. |
|---|---|---|
| | Maks. liczba pkt | 4 |
| | Uzyskana liczba pkt | |



więcej arkuszy na matematyzm.pl

**Zadanie 15. (0–7)**

Rozważmy wszystkie graniastosłupy prawidłowe trójkątne o objętości $V = 2$. Wyznacz długości krawędzi tego z rozważanych graniastosłupów, którego pole powierzchni całkowitej jest najmniejsze. Oblicz to najmniejsze pole.



więcej arkuszy na matematyzm.pl

Odpowiedź: ..... .

| Wypełnia egzaminator | Nr zadania | 15. |
|---|---|---|
| | Maks. liczba pkt | 7 |
| | Uzyskana liczba pkt | |



więcej arkuszy na matematyzm.pl

**BRUDNOPIS** ***(nie podlega ocenie)***



więcej arkuszy na matematyzm.pl